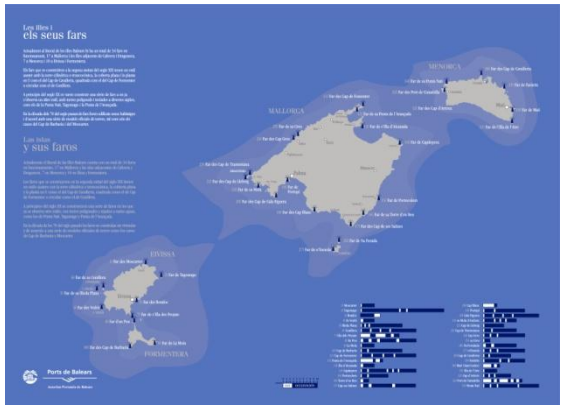

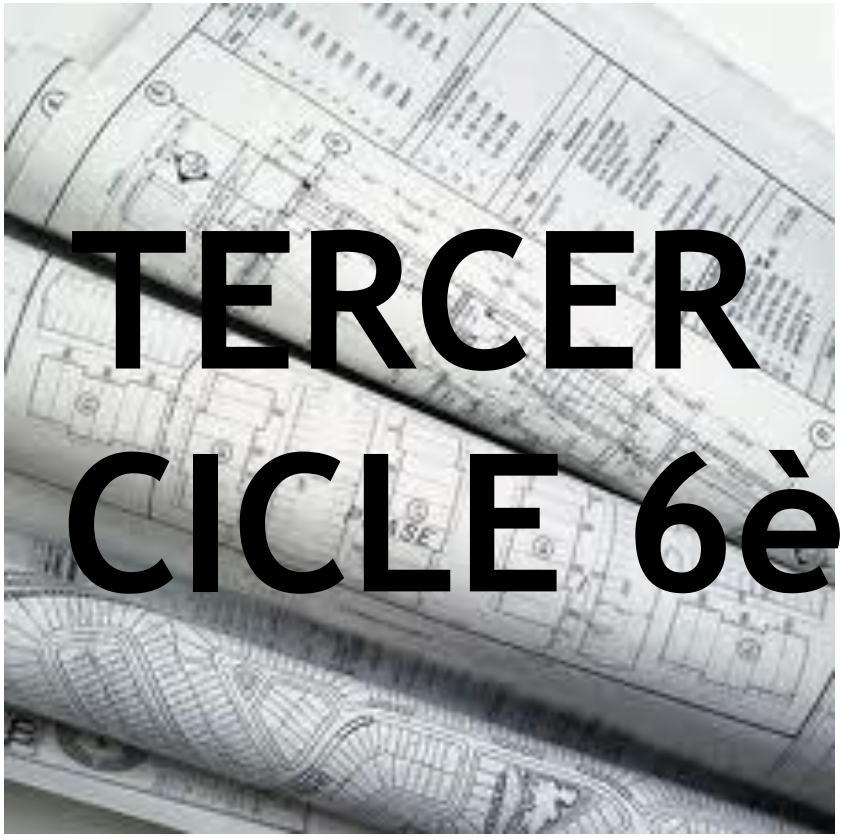

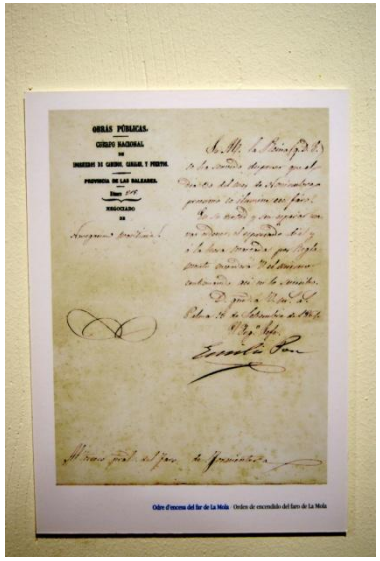

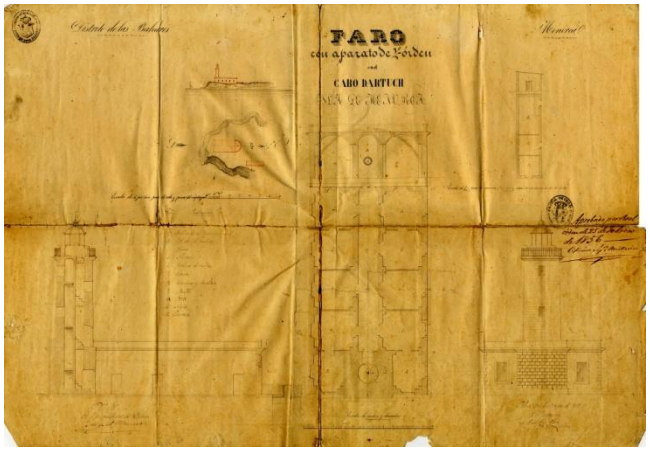

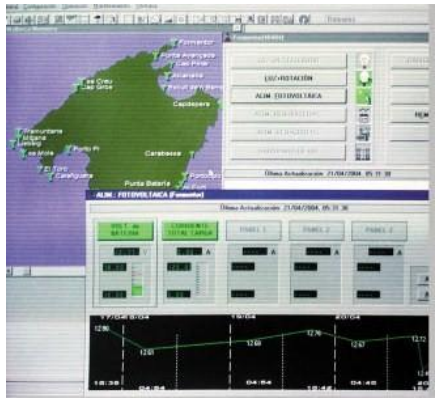
Formentor
Cap Pera
Alcanada
Cala Figuera
Capdepera
Cala Ratjada
Porto Pi
Cala Gracia
Cala Mitjana
Cala Figuera
Porto Colom
Porto Petro
Cala Santanyí
Cala Llombards
Cala Ferrera
Cala Santa Ponça
Cala Fornells
Cala Tarida
Cala Vadella
Cala Comte
Cala Bassa
Cala Gracioneta
Cala Saona
Cala Pi
Cala Mesquida
Cala Binimela
Cala Morlanda
Cala Morlanda
Cala Binisafua
Cala Binisafua
Cala Binimaó
Cala Binimaó
Cala Binimaó

CONTINGUTS DIDÀCTICS

TERCER CICLE 6è

Llengua
Definicions

C. del Medi
Societat

Discriminació
conceptual

Matemàtiques
Pla i alçat

Orientació espacial
Mapa

Escala gràfica

Cerca en el DICCIONARI aquestes paraules i escriu-ne el significat:

Llambrejar: .....

.....

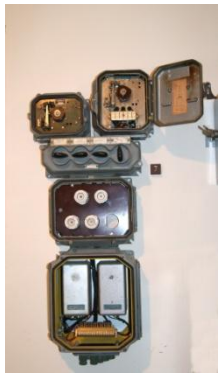

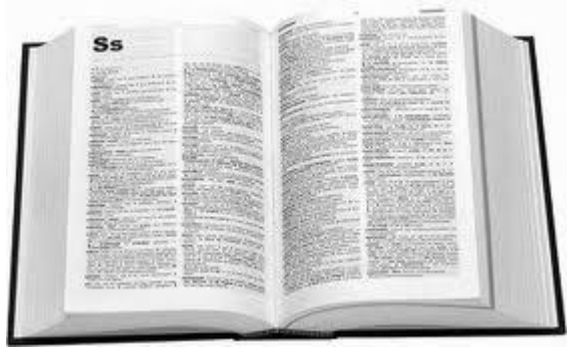

Ara intenta definir aquest llambrejador

.....

Metxa: .....

.....

.....

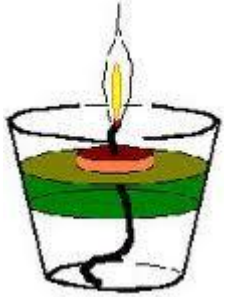

Combustible:.....

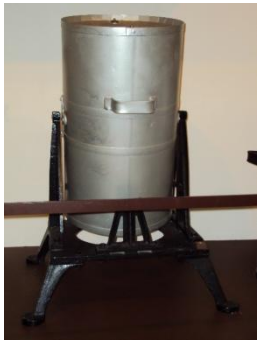

Milla nàutica: .....

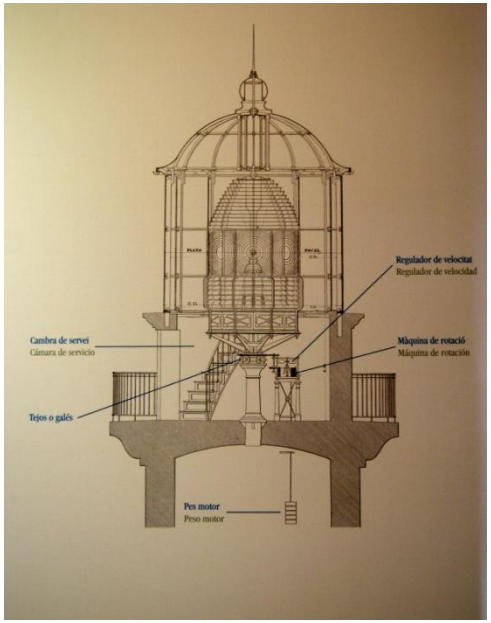

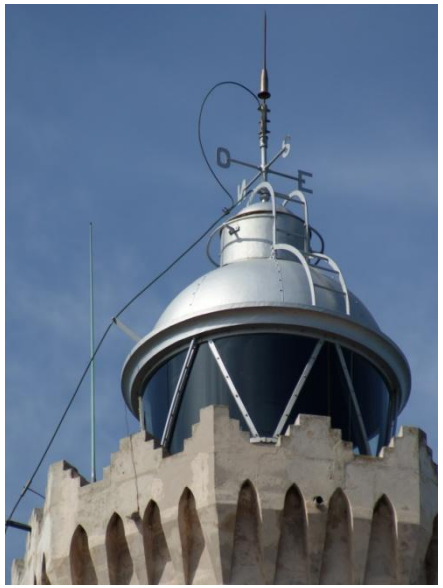

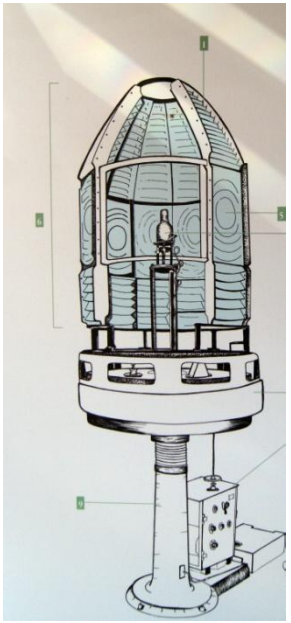

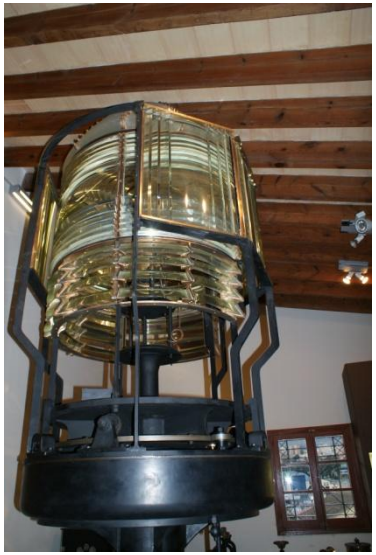

Quines diferències trobes entre aquests dos conceptes?

LLANTERNA **ÒPTICA**

.....

.....

.....

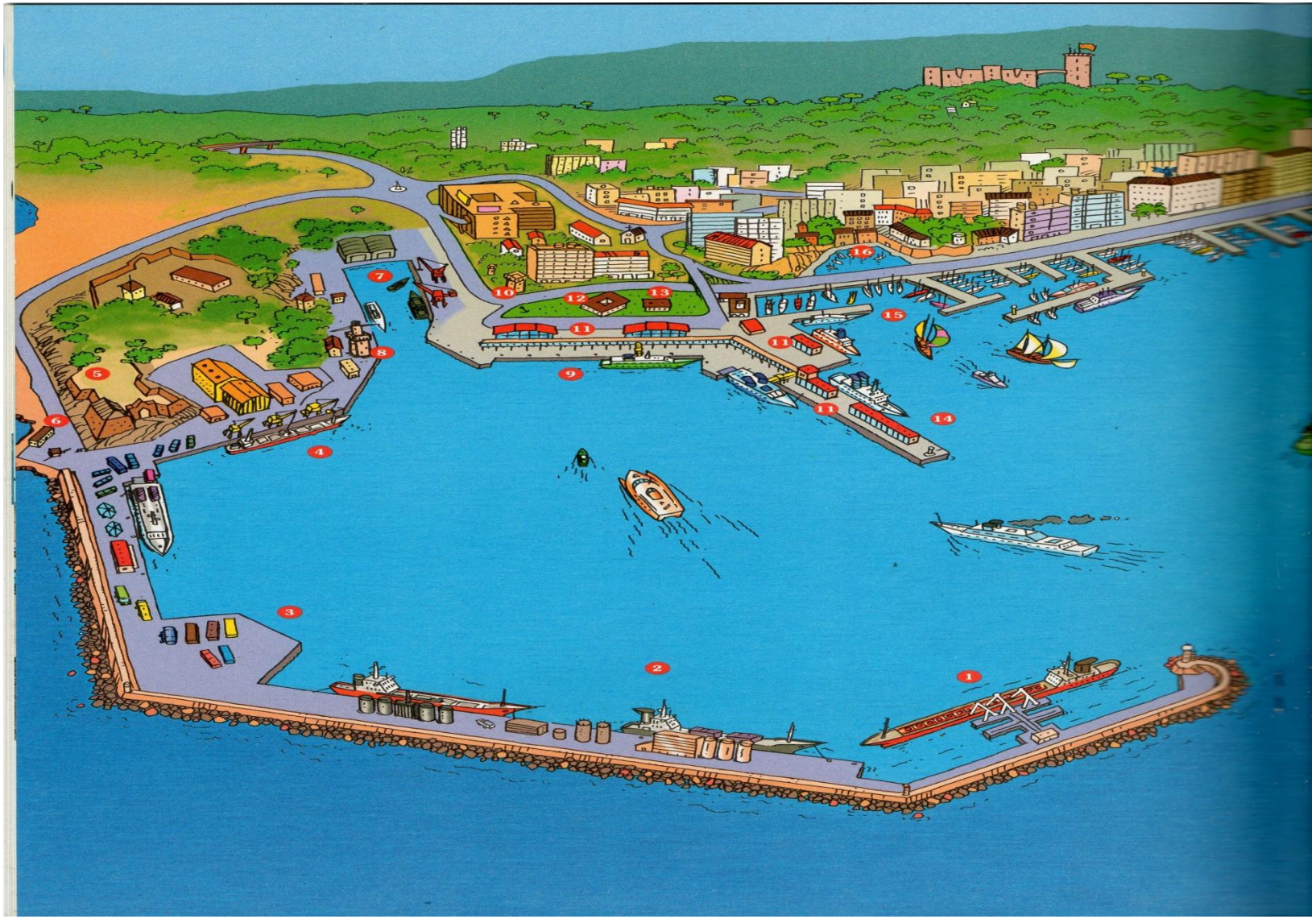

Aquest és el plànol del port de Palma

On situaries el far de Portopí?

Tens 16 opcions

Pensa i escriu 5 raons que justifiquen la utilitat dels fars en la societat

ABANS SENSE FARS

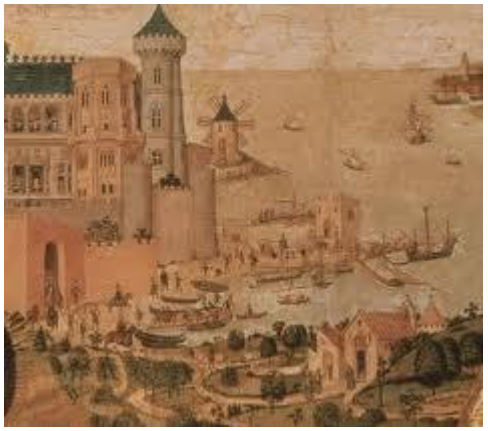

1.- .....

2.- .....

3.- .....

4.- .....

5.- .....

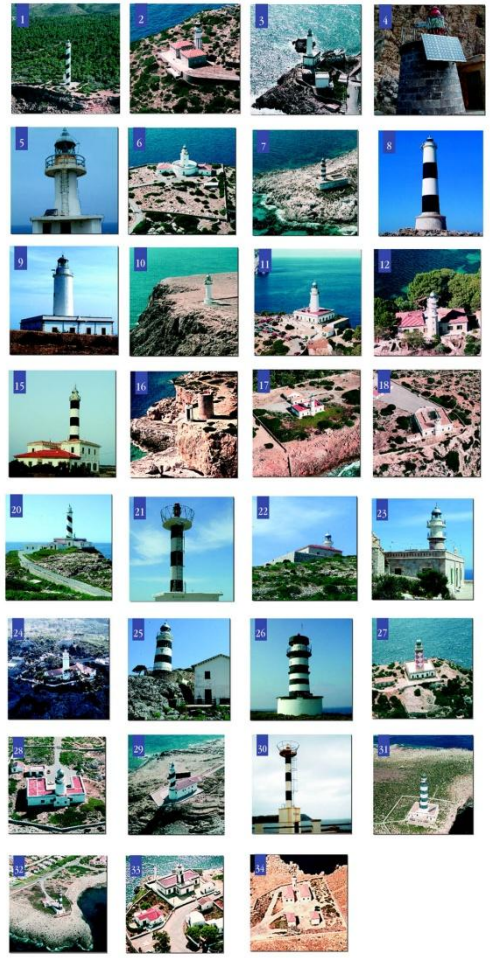

ARA AMB FARS

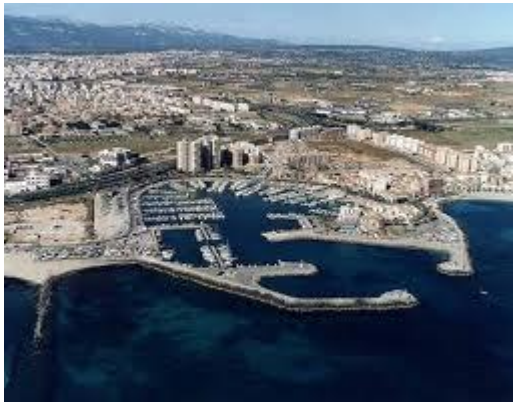

1.- .....

2.- .....

3.- .....

4.- .....

5.- .....

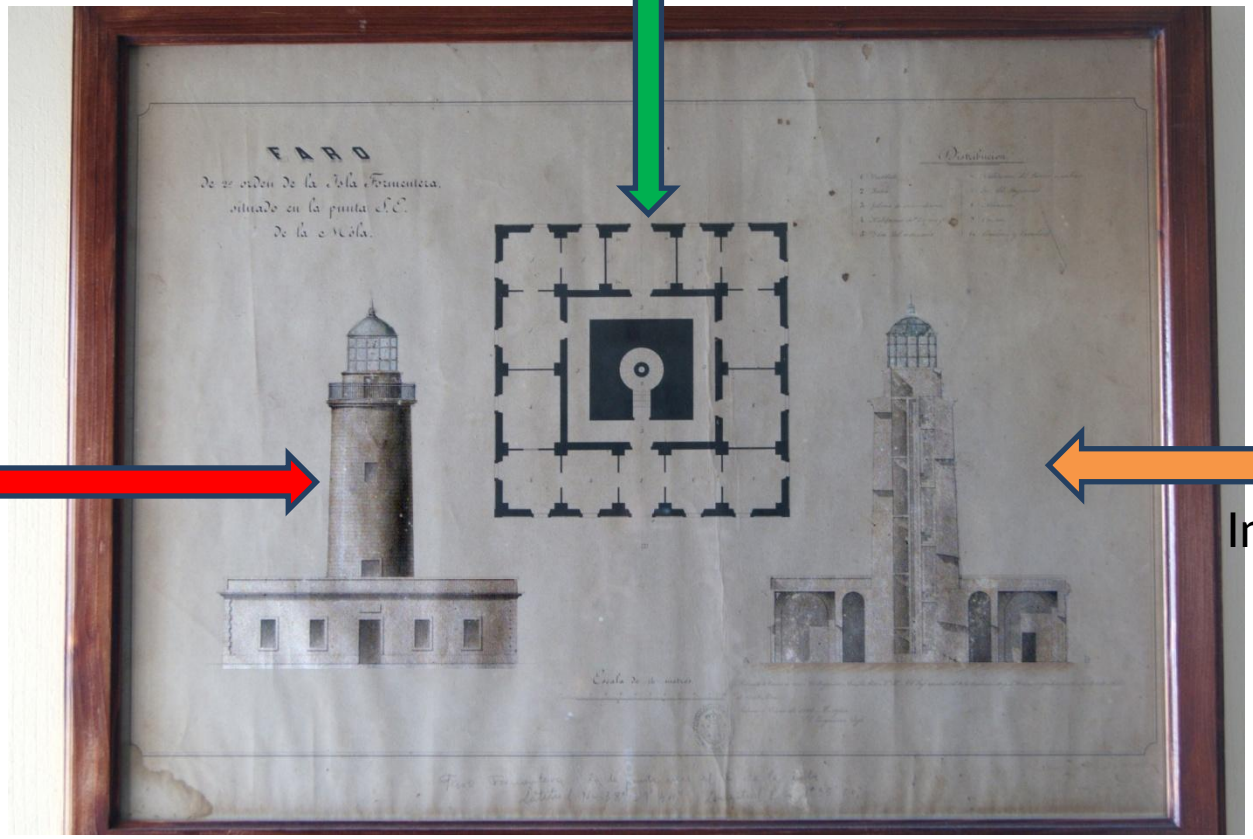

Fixa't en aquestes tres visions del mateix espai:

Planta

Alçat

Interior (secció)

Escriu la utilitat de cada visió:

-Planta.....

-Alçat.....

-Secció.....

- Dibuixa a escala doble el far de Portopí.
- Utilitza la regla i pren correctament les seves mesures.

MODEL

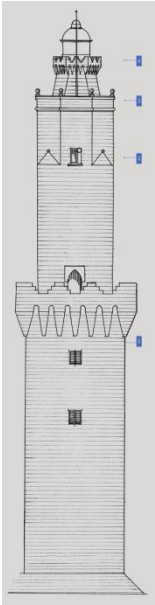

Escala 1:2 cm

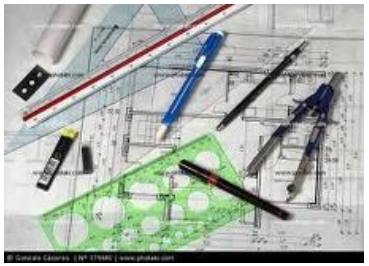

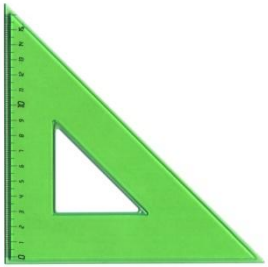

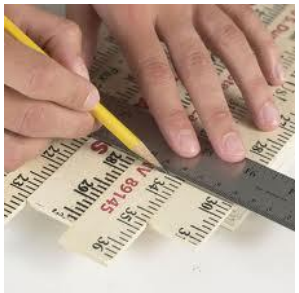

Guia Didàctica: Kole Seoane, professora especialista en
Ed. Infantil i Primària.

Material gràfic: Kole Seoane.
Autoritat Portuària de Balears
(Exposició de Senyals Marítimes, Far de Portopí).